DESAFIO DOS PALITOS

1. **Como transformar quatro quadrados em três mexendo só três palitos?**

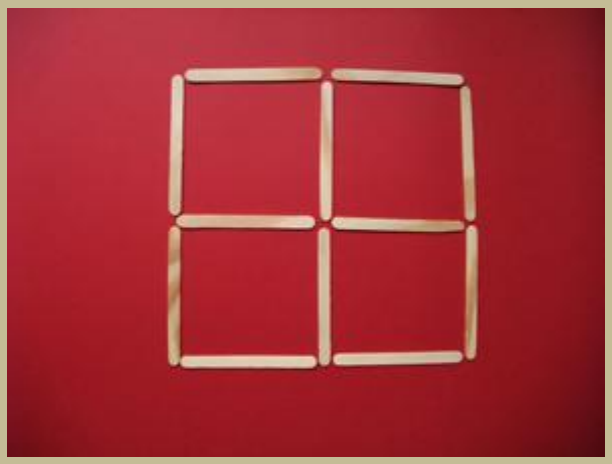

Proponha o desafio sem mostrar os passos seguintes:

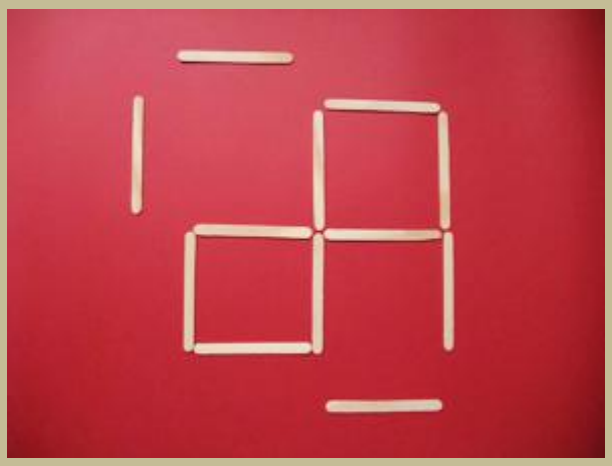

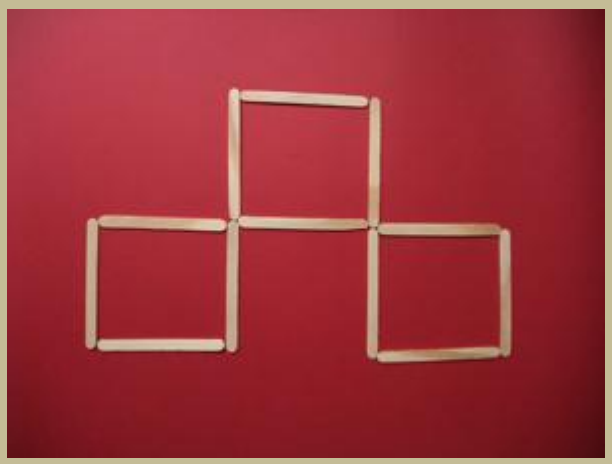

2. Como transformar cinco quadrados em quatro mexendo só três palitos?

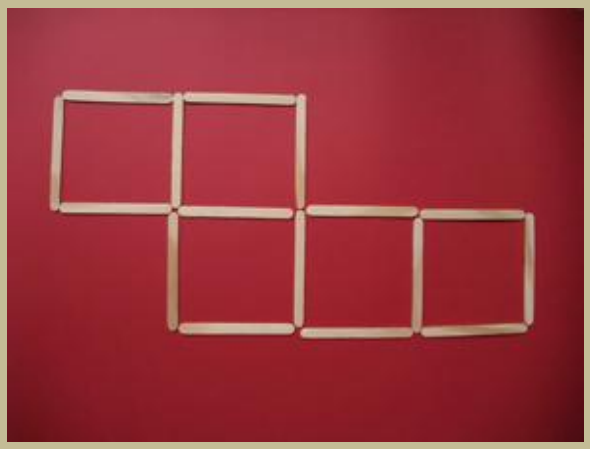

Proponha o desafio sem mostrar os passos seguintes:

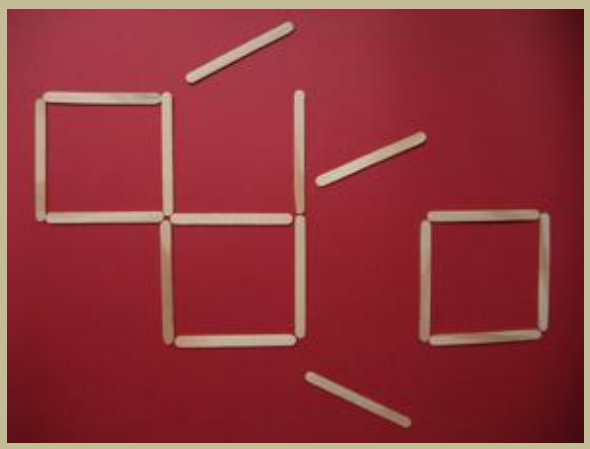

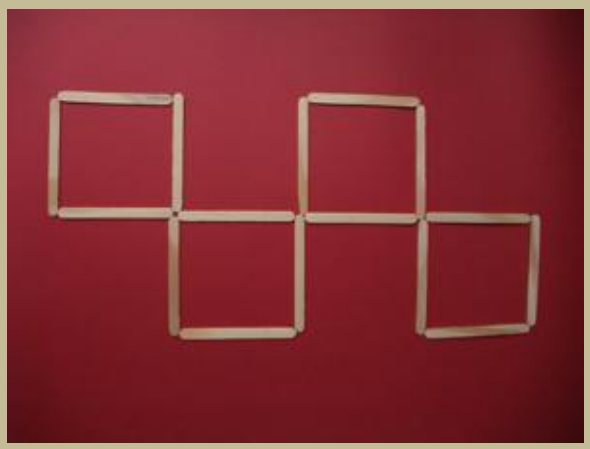